L'euro

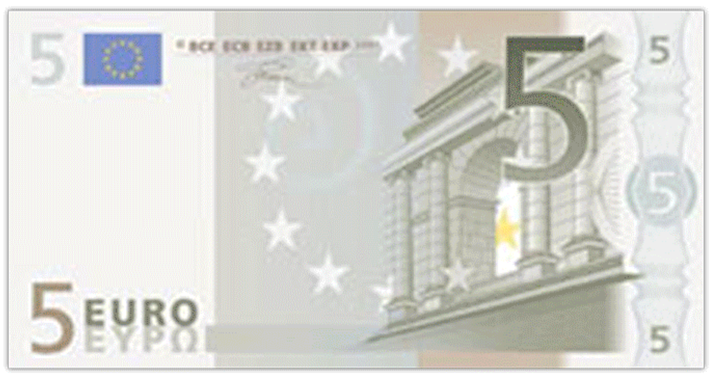

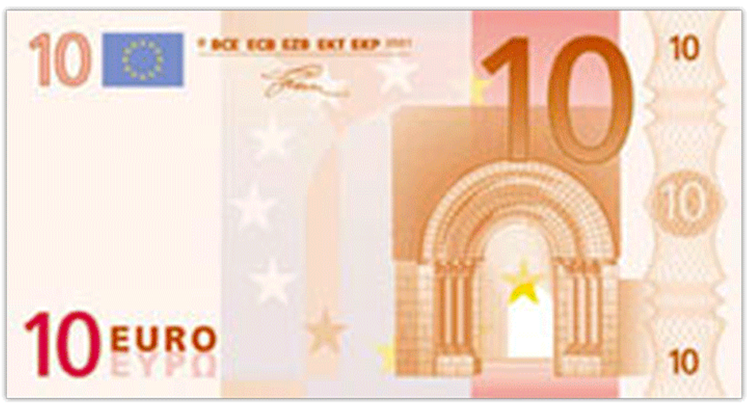

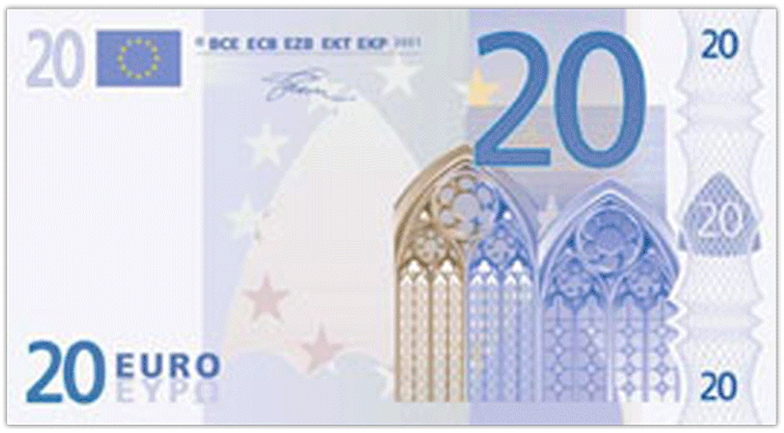

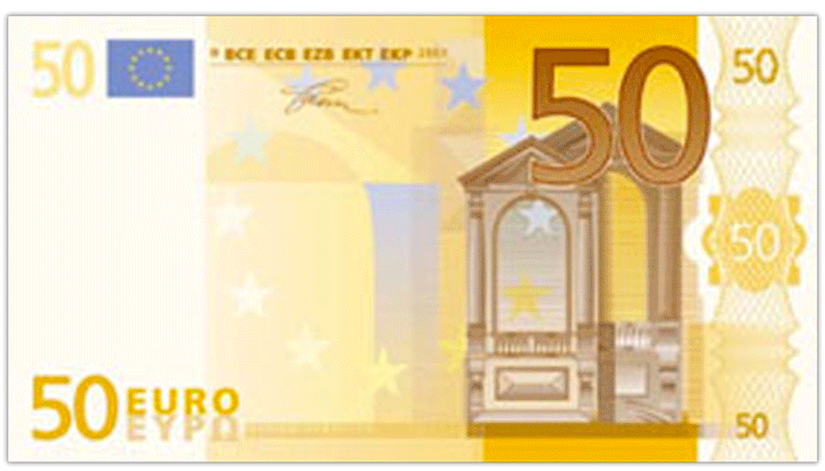

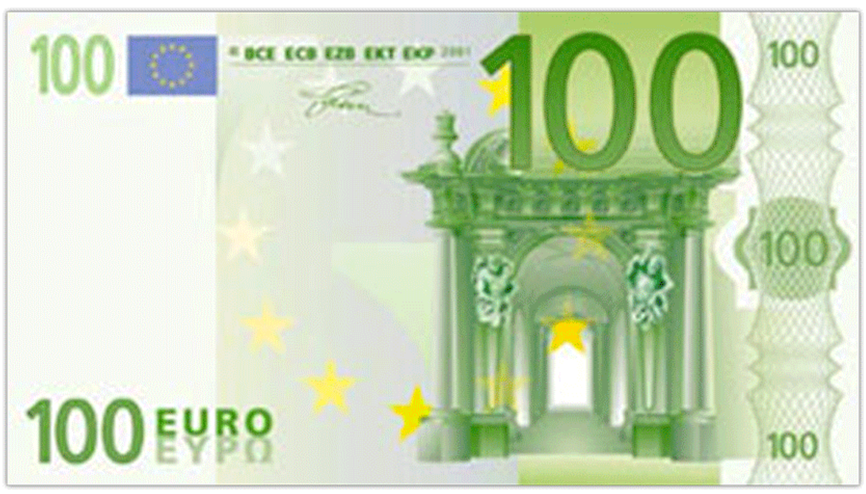

- Collega ogni banconota al valore corrispondente.

20 EURO

5 EURO

50 EURO

100 EURO

10 EURO

© Pianetabambini.it

L'euro

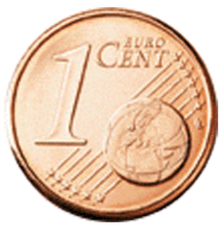

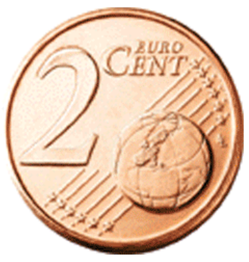

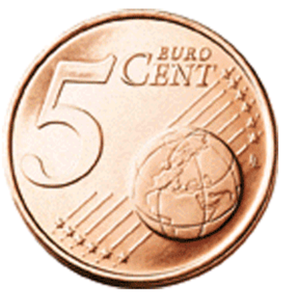

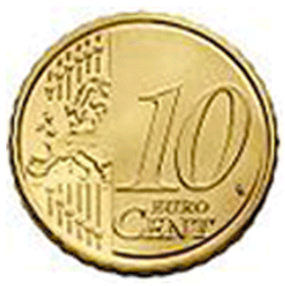

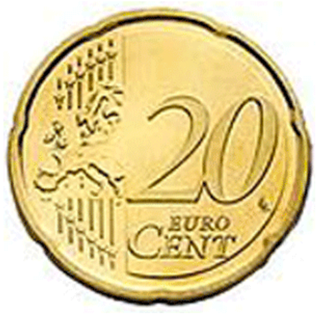

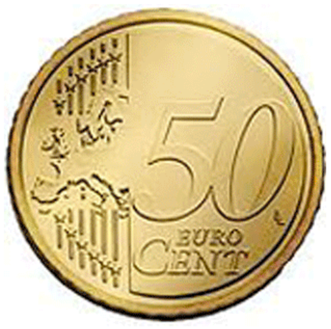

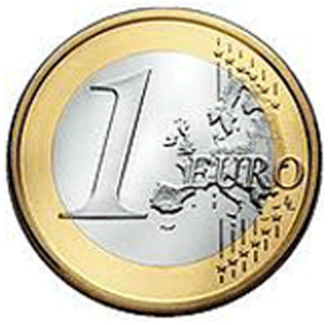

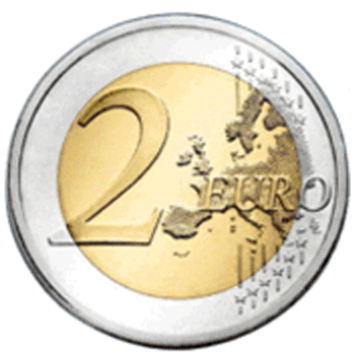

- Collega ogni moneta al valore corrispondente.

20 CENTESIMI

2 EURO

50 CENTESIMI

5 CENTESIMI

1 EURO

10 CENTESIMI

1 CENTESIMO

2 CENTESIMI

© Pianetabambini.it

Misure di valore

- Conta e scrivi il totale di ogni riquadro.

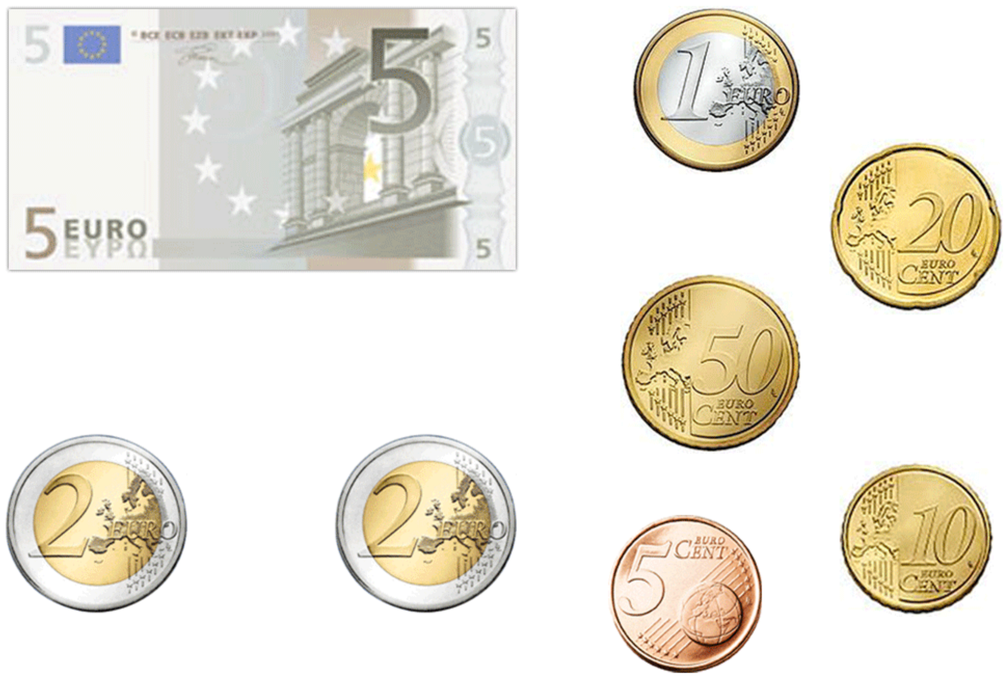

€ ..... e ..... centesimi

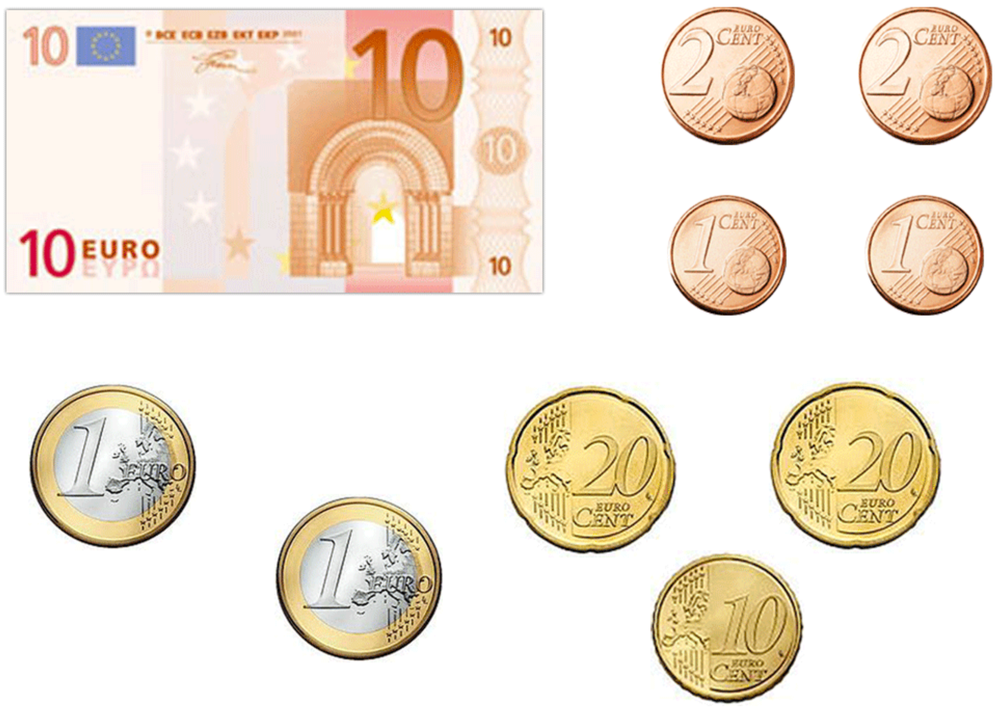

€ ..... e ..... centesimi

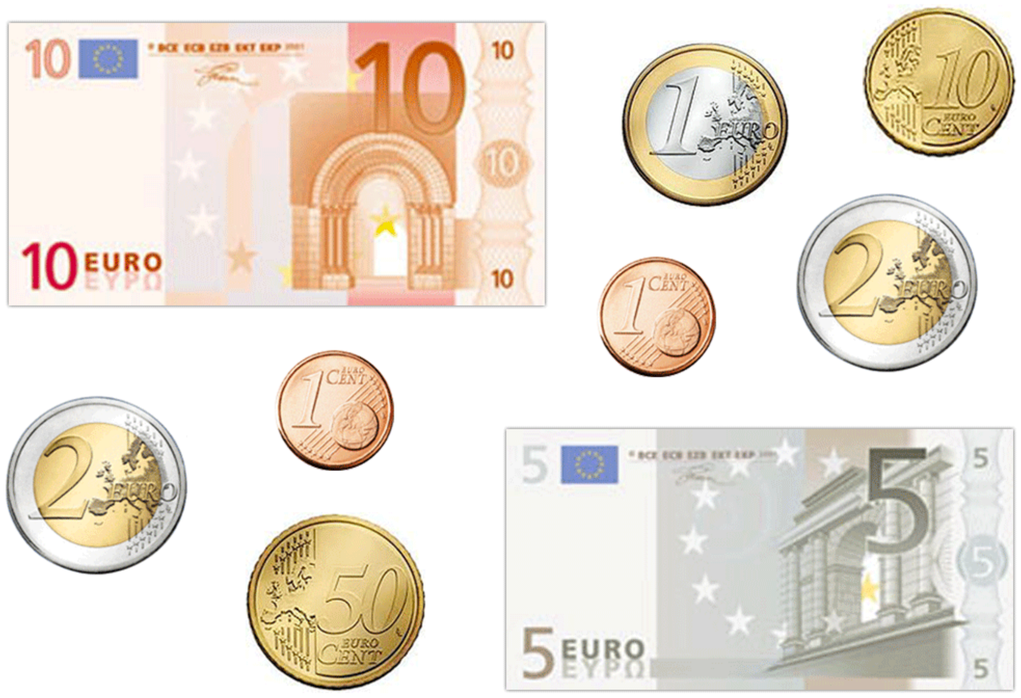

€ ..... e ..... centesimi

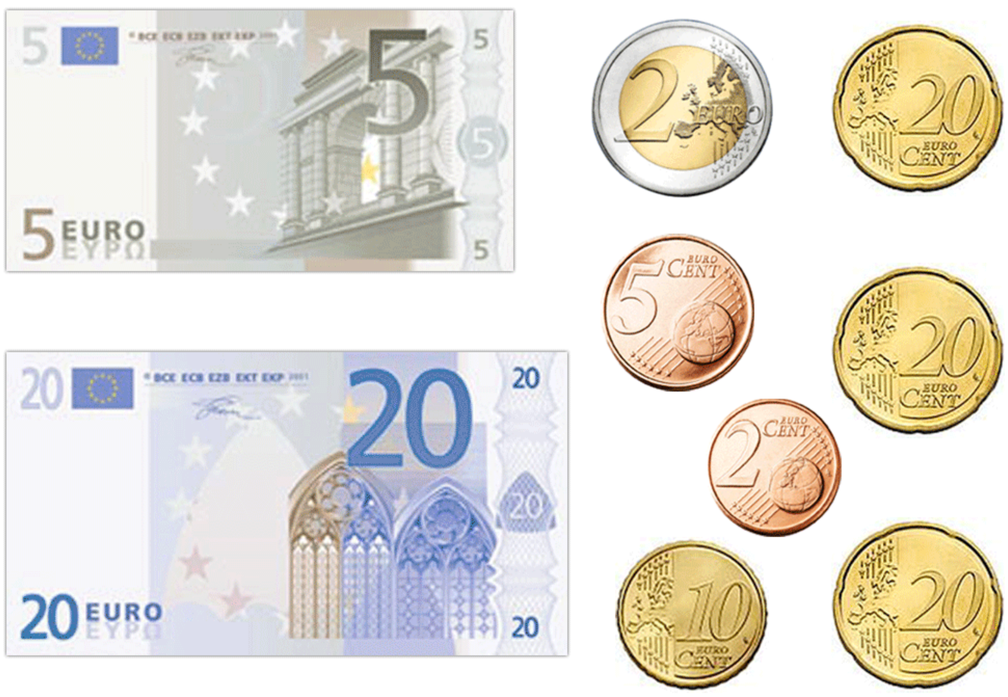

€ ..... e ..... centesimi

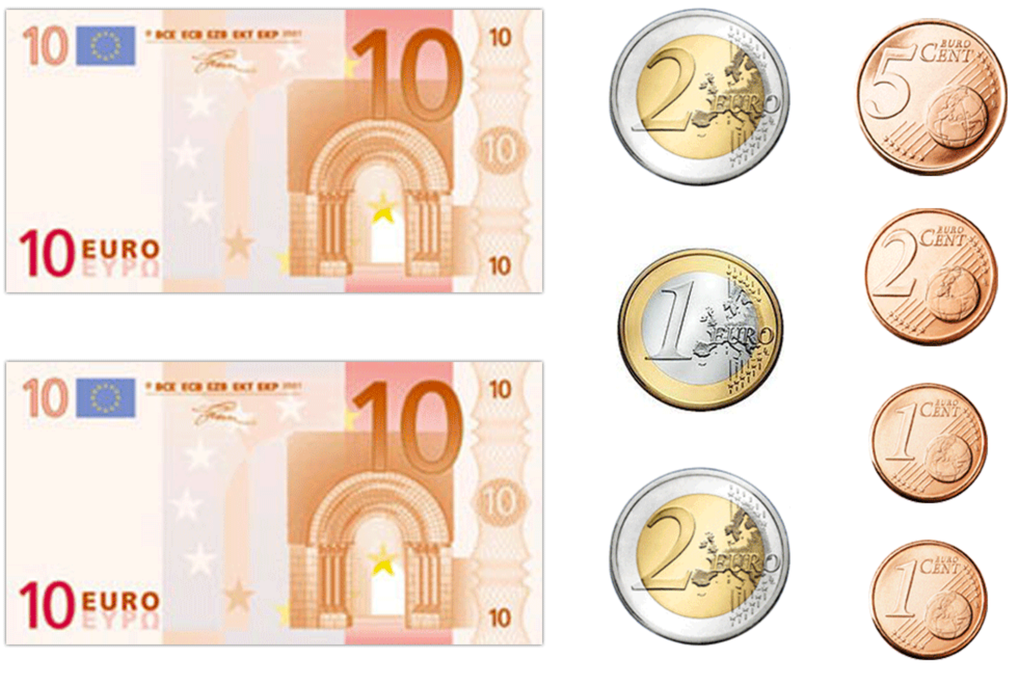

€ ..... e ..... centesimi

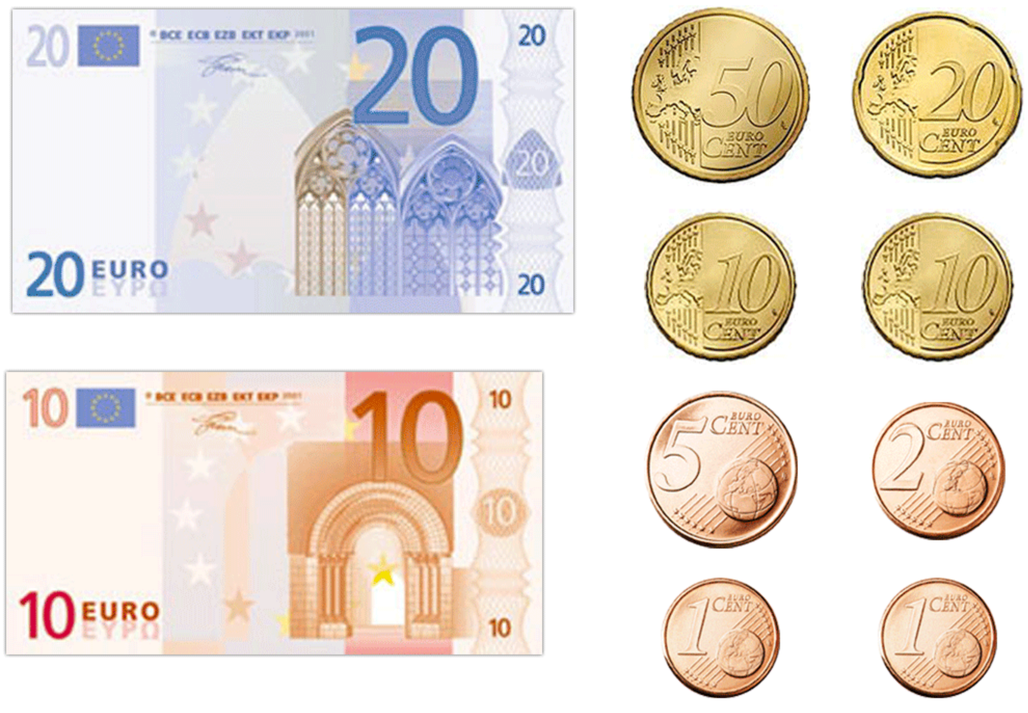

€ ..... e ..... centesimi

© Pianetabambini.it

Cambi

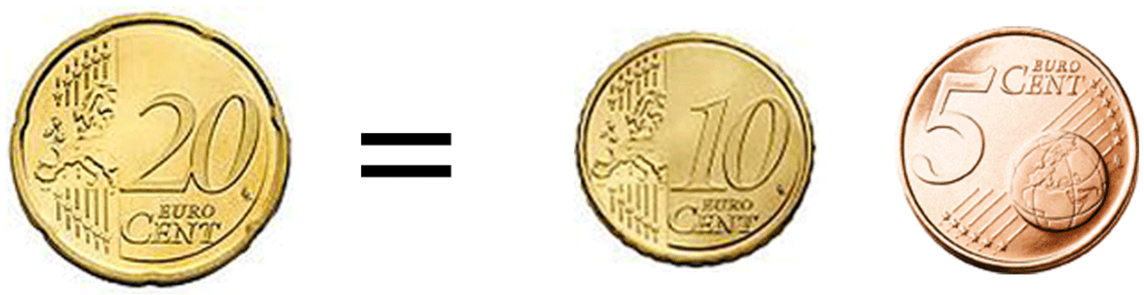

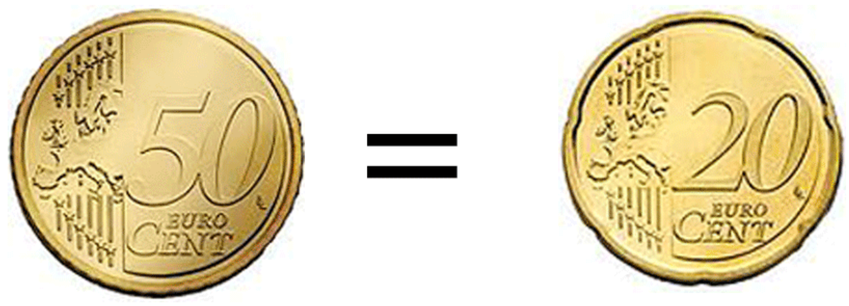

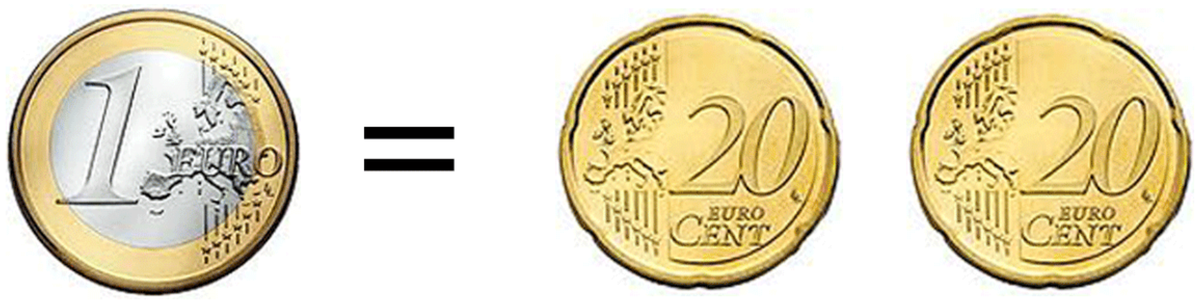

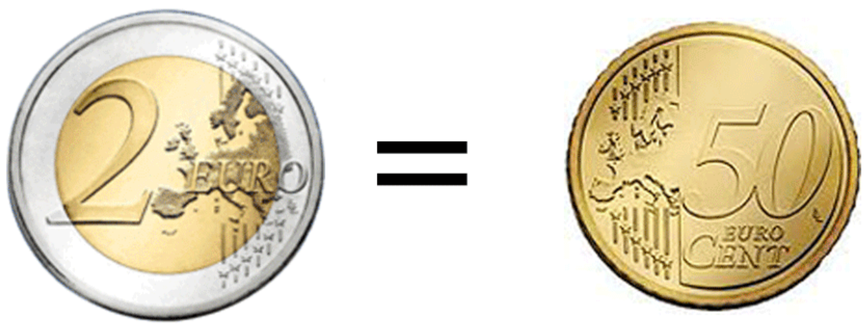

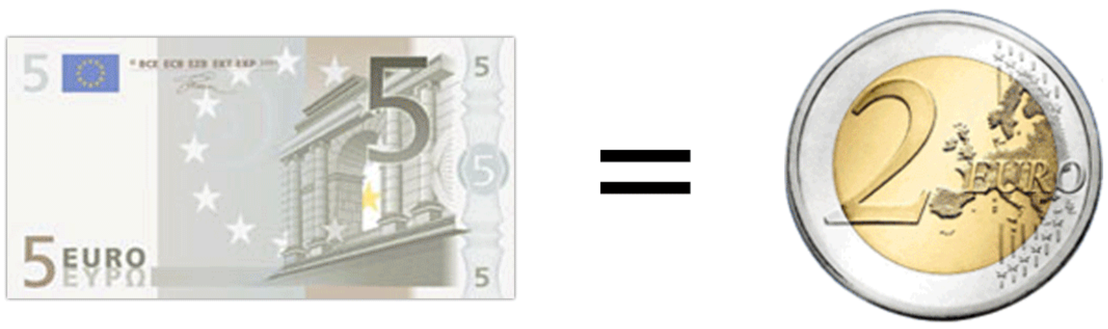

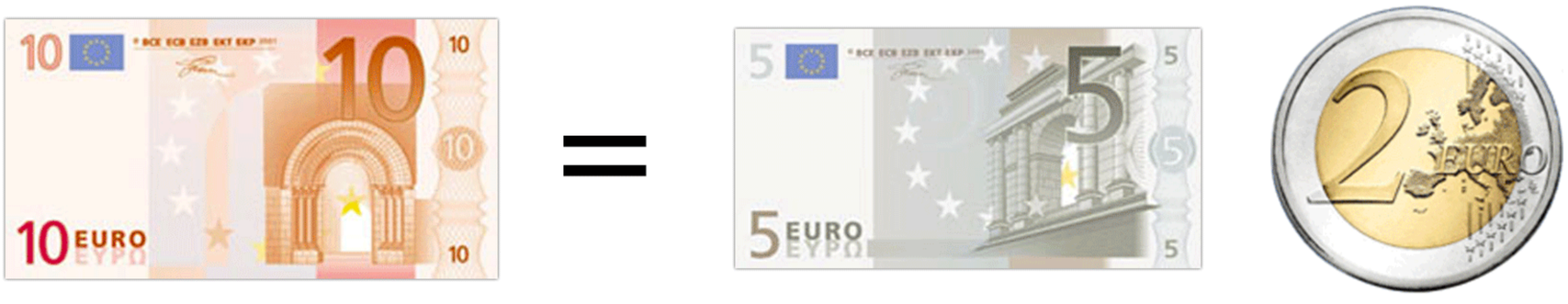

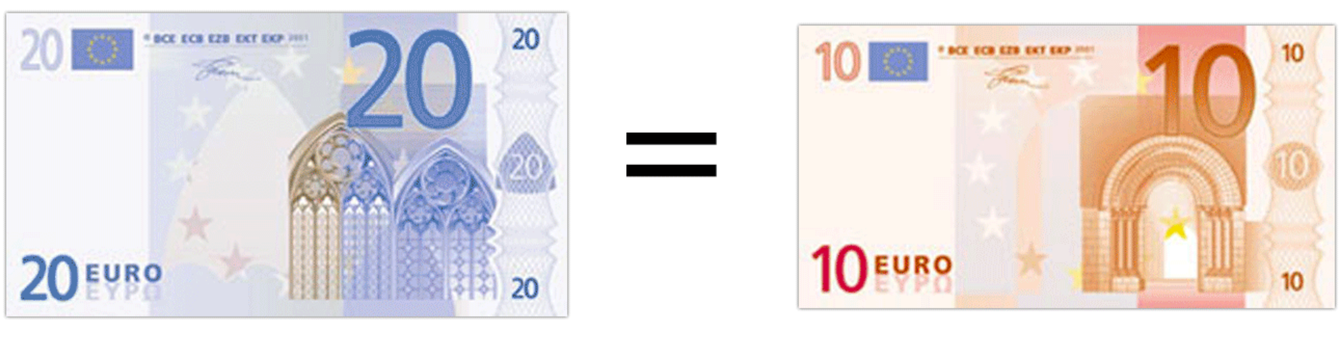

- Disegna ciò che manca per cambiare le monete e le banconote raffigurate a sinistra.

© Pianetabambini.it

Acquisti

- Completa la tabella disegnando il resto di ogni acquisto.

MERCE	PAGO CON...	IL RESTO È DI...
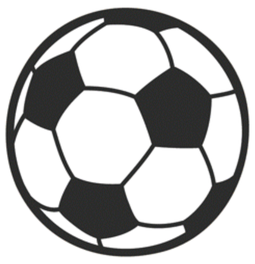 € 15	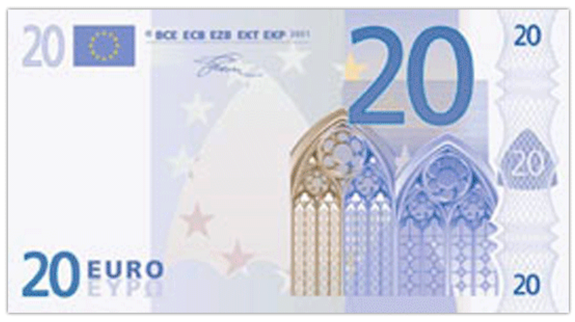	
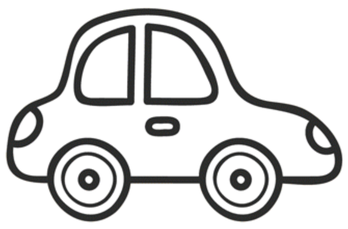 € 7	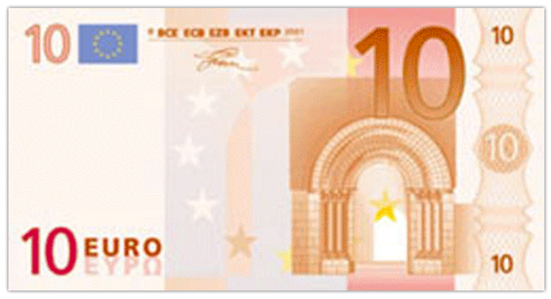	
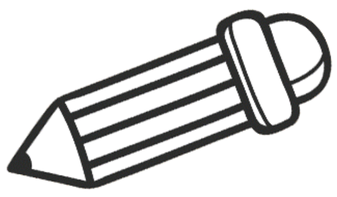 80 cent	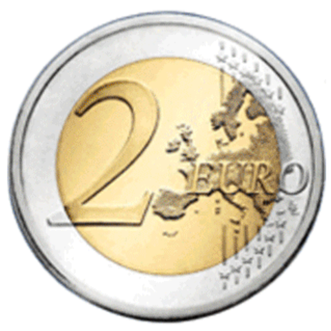	
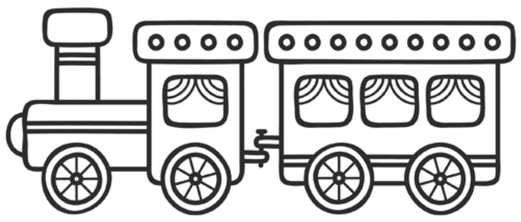 € 44	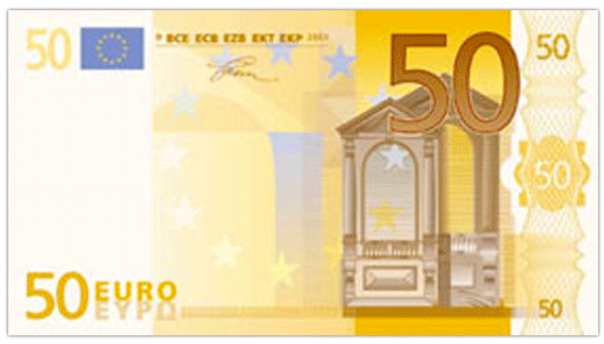	
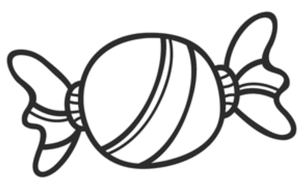 49 cent	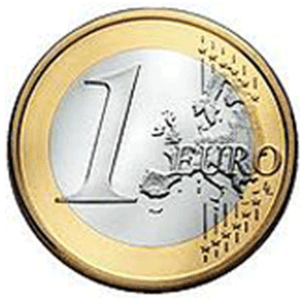	
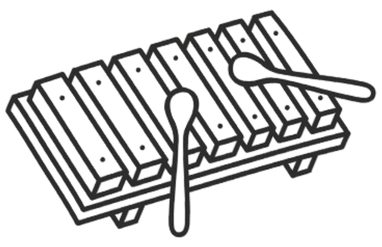 € 33	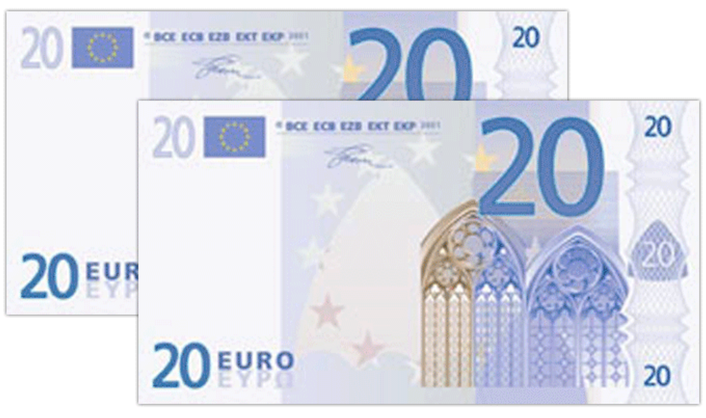	