IL PAESAGGIO CAMBIA NEL TEMPO

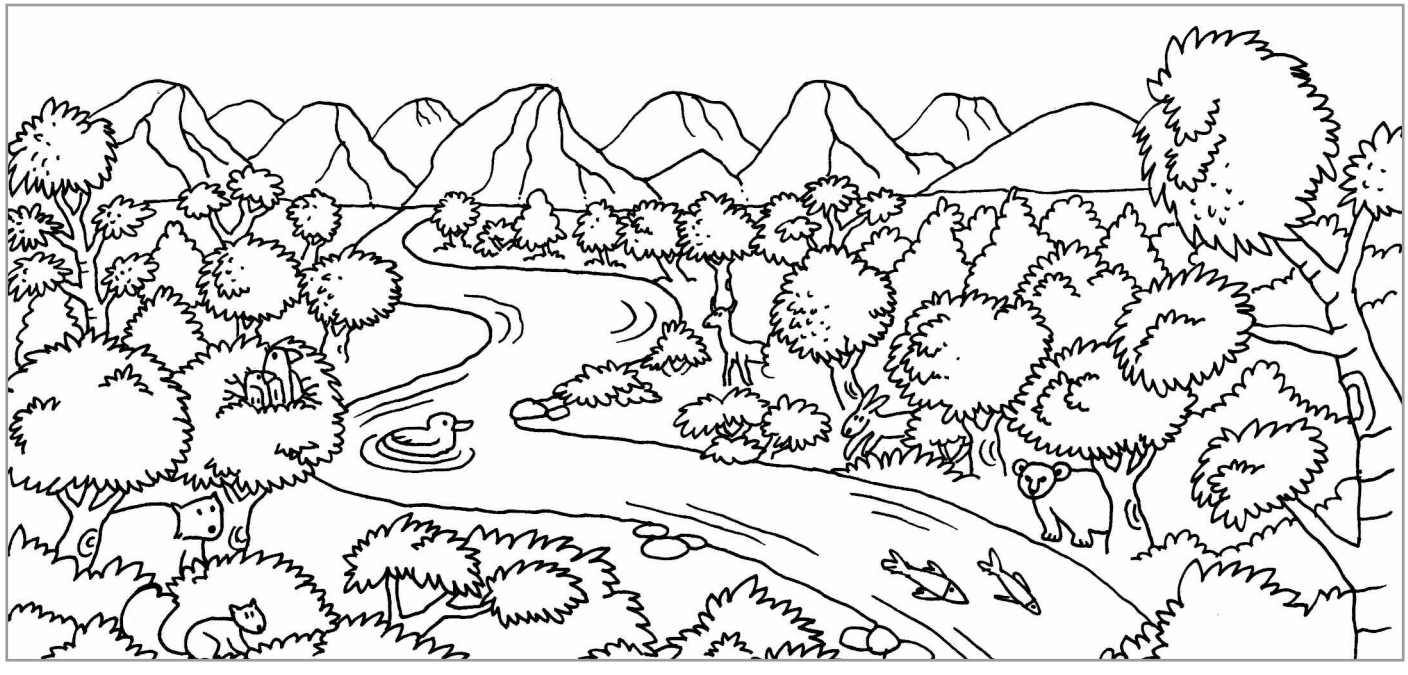

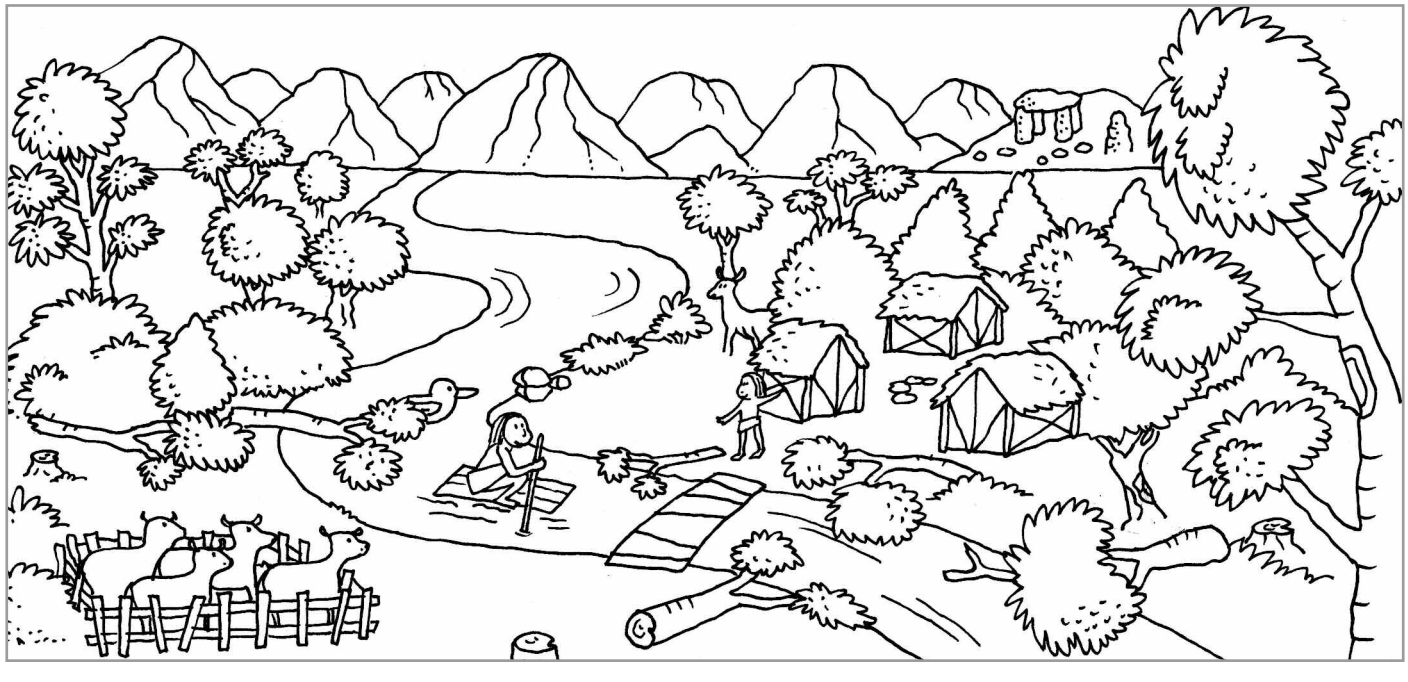

Osserva i disegni: il secondo raffigura il primo paesaggio modificato dall'uomo. Quali modifiche sono state fatte? Scrivile in fondo alla pagina.

.....

.....

.....

.....

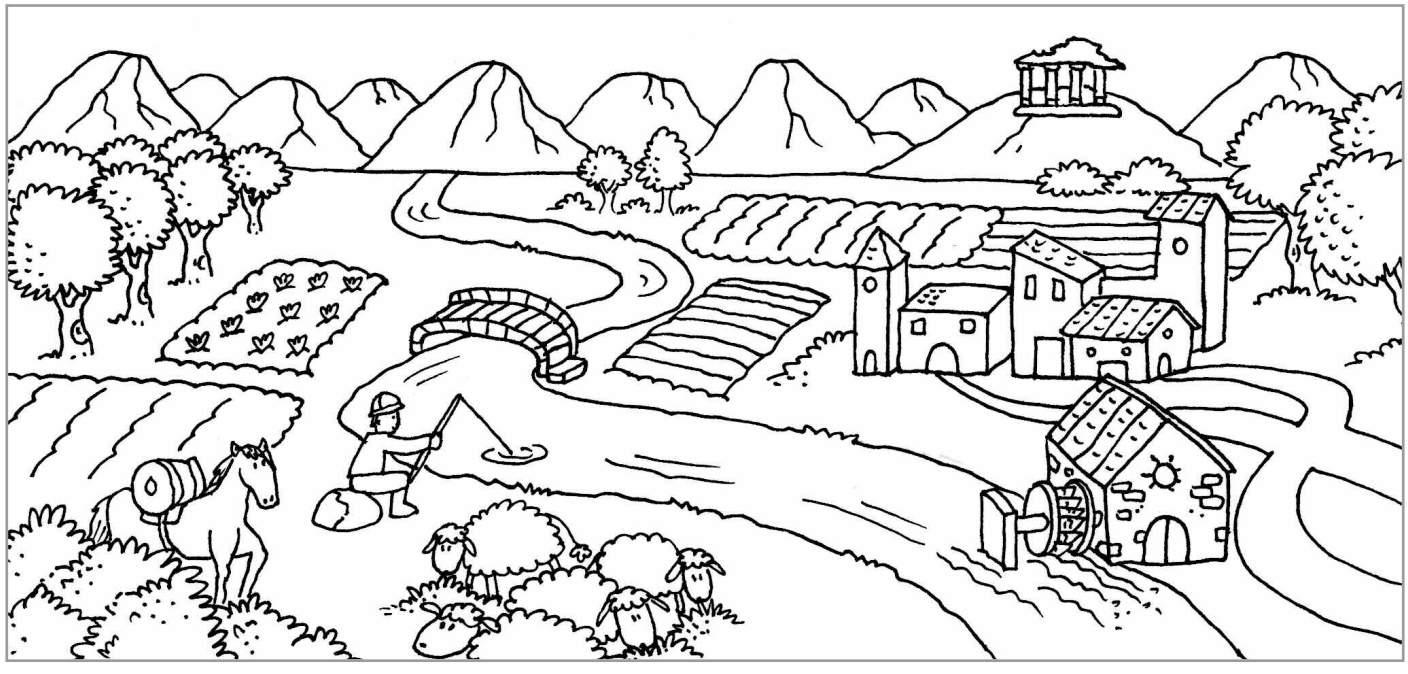

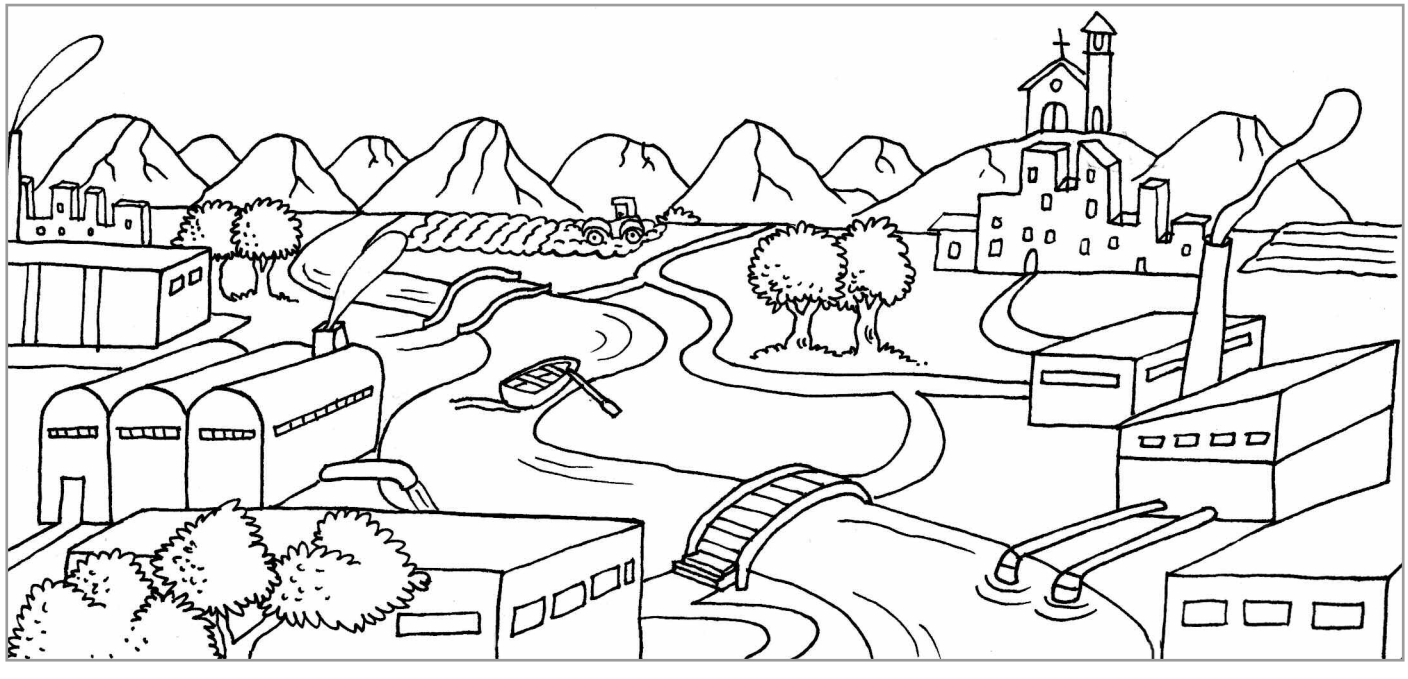

Quali altre modifiche noti prima nel terzo e poi nel quarto paesaggio illustrati qui sotto?

Nel terzo paesaggio noto: .....

.....

.....

Nel quarto paesaggio noto: .....

.....

.....